1

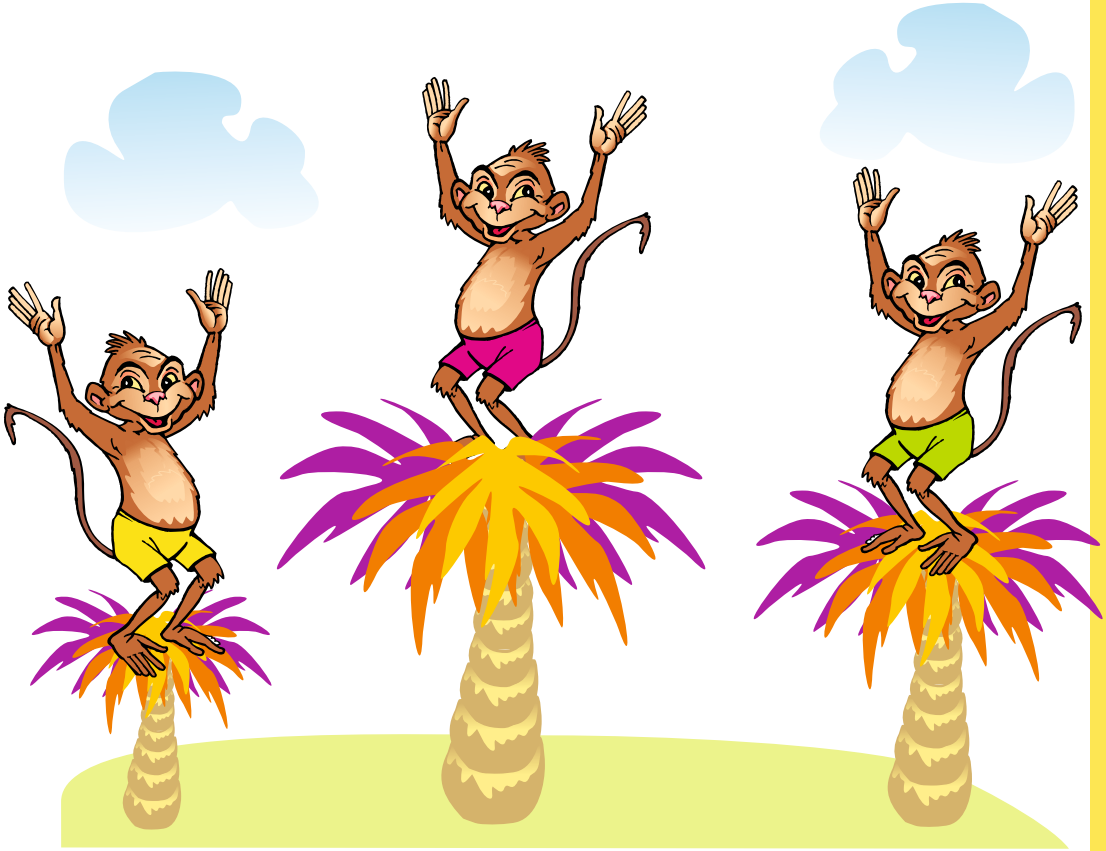

Мавпочці, яка вилізла на найвищу пальму, домалюй красивий бант.

2

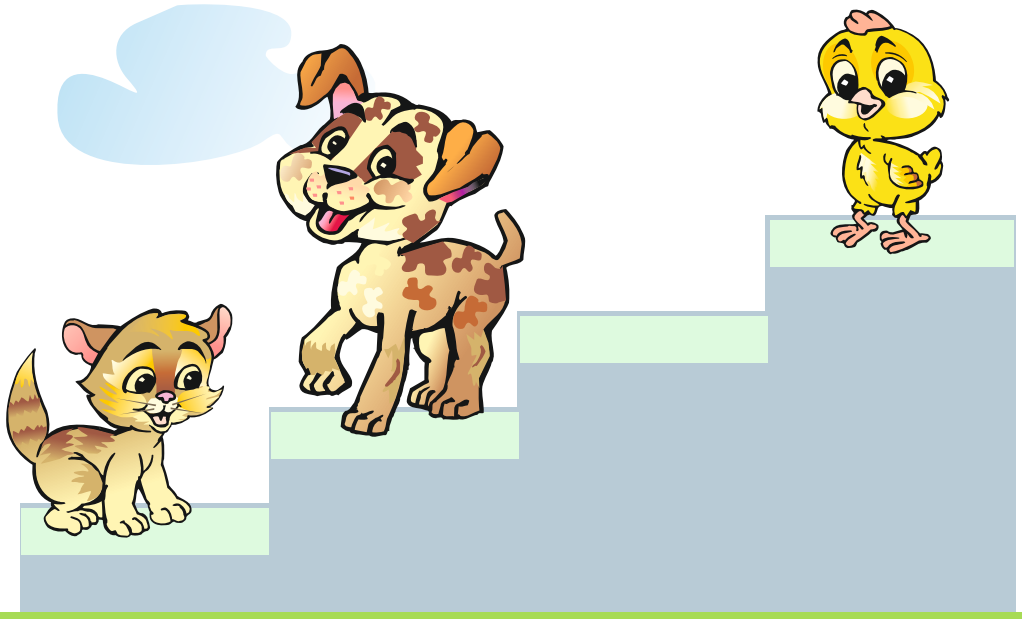

Знайди сходинку, вище від якої розміщена лише одна сходинка. Намалюй на ній м’ячик. Хто із зображених тваринок знаходиться найдалі від м’ячика?

3

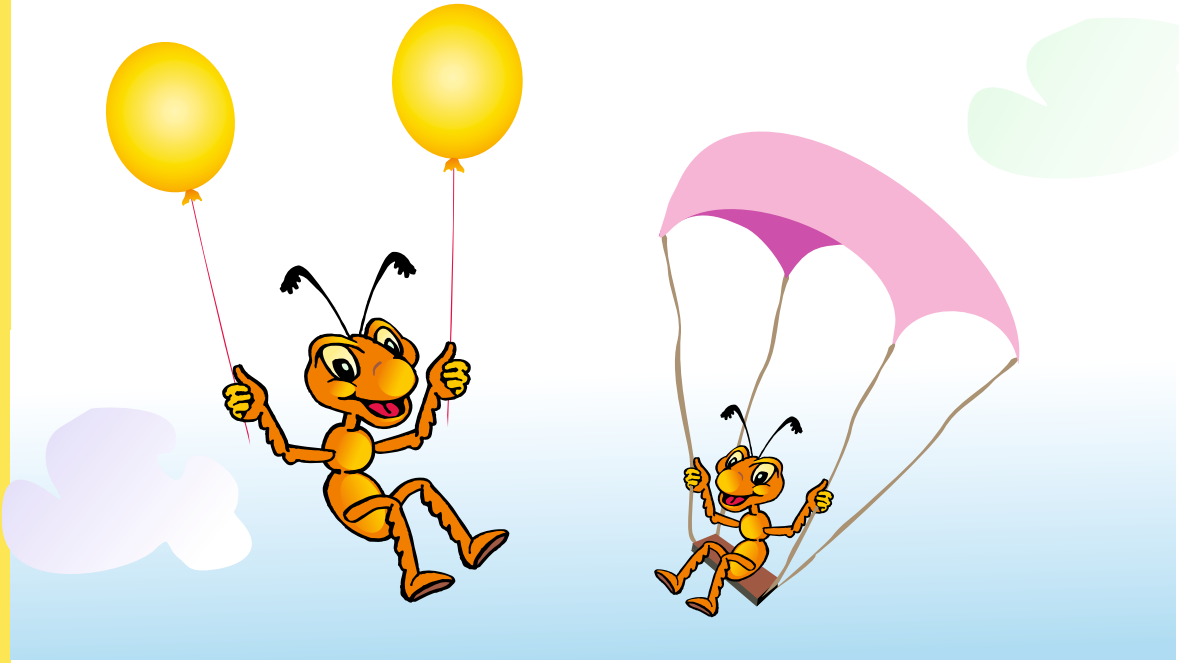

Мураха на повітряних кульках піднімається вгору, а мураха на парашуті спускається вниз. Обведи мураху, яка летить угору.

4

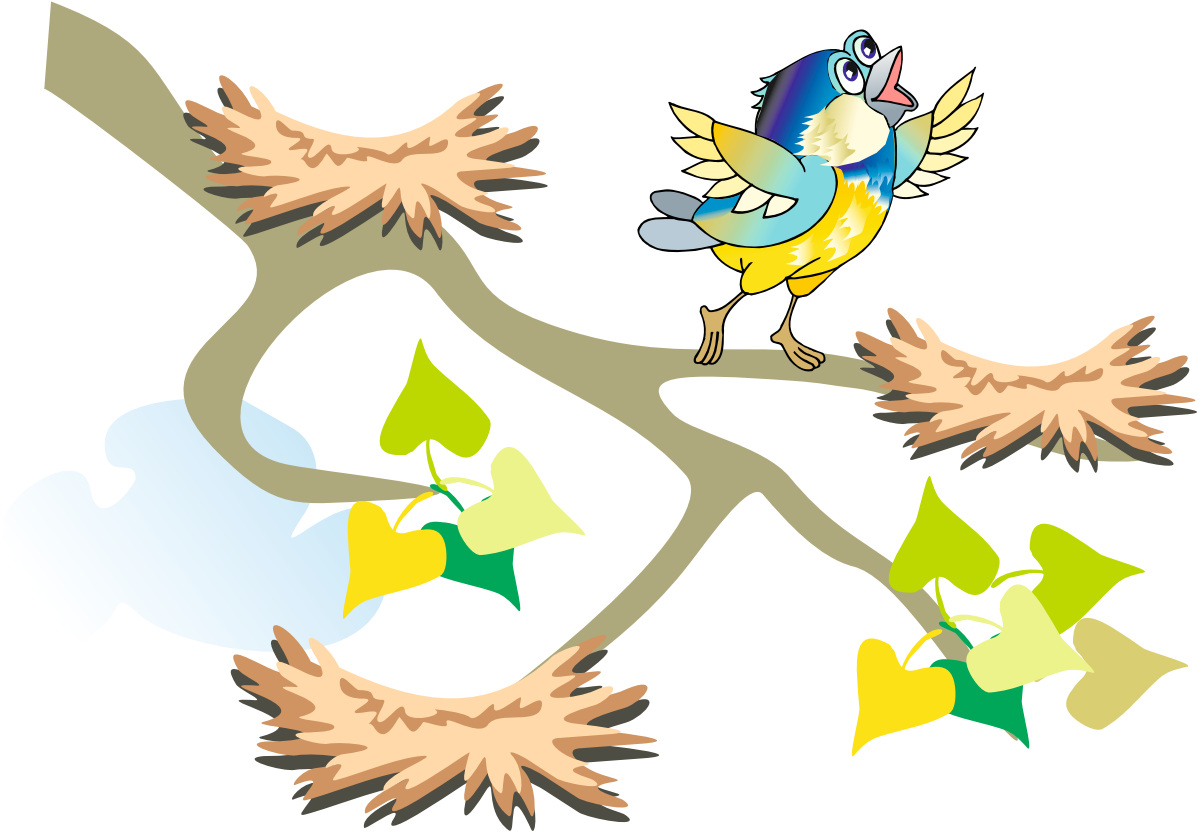

Пташка живе не на найвищій і не на найнижчій гілці. Намалюй кружечок біля гнізда, в якому живе пташка.

20

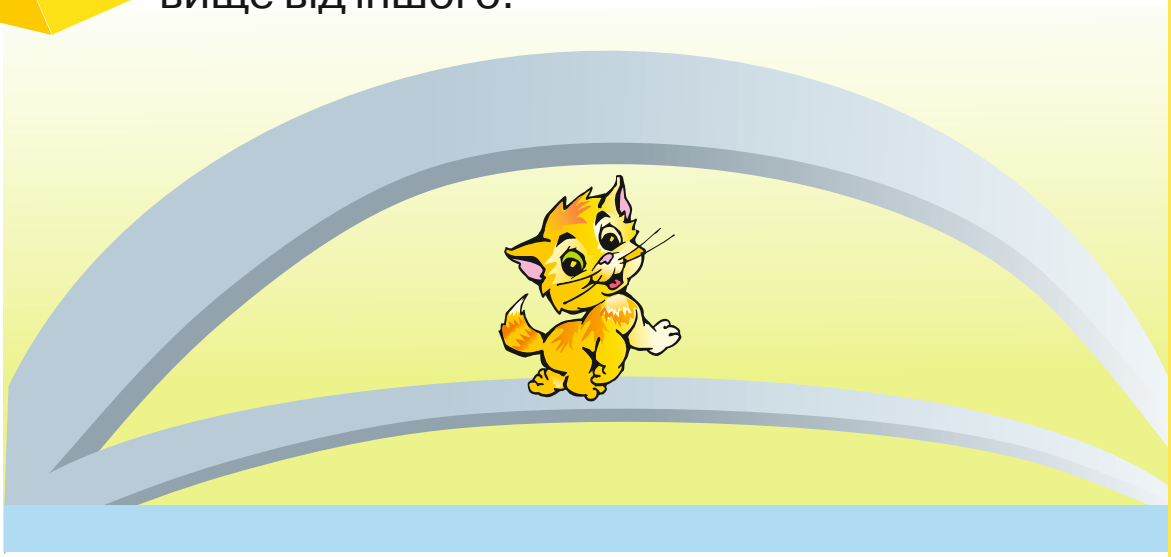

Намалюй квіточку на місточку, розміщеному вище від іншого.

21

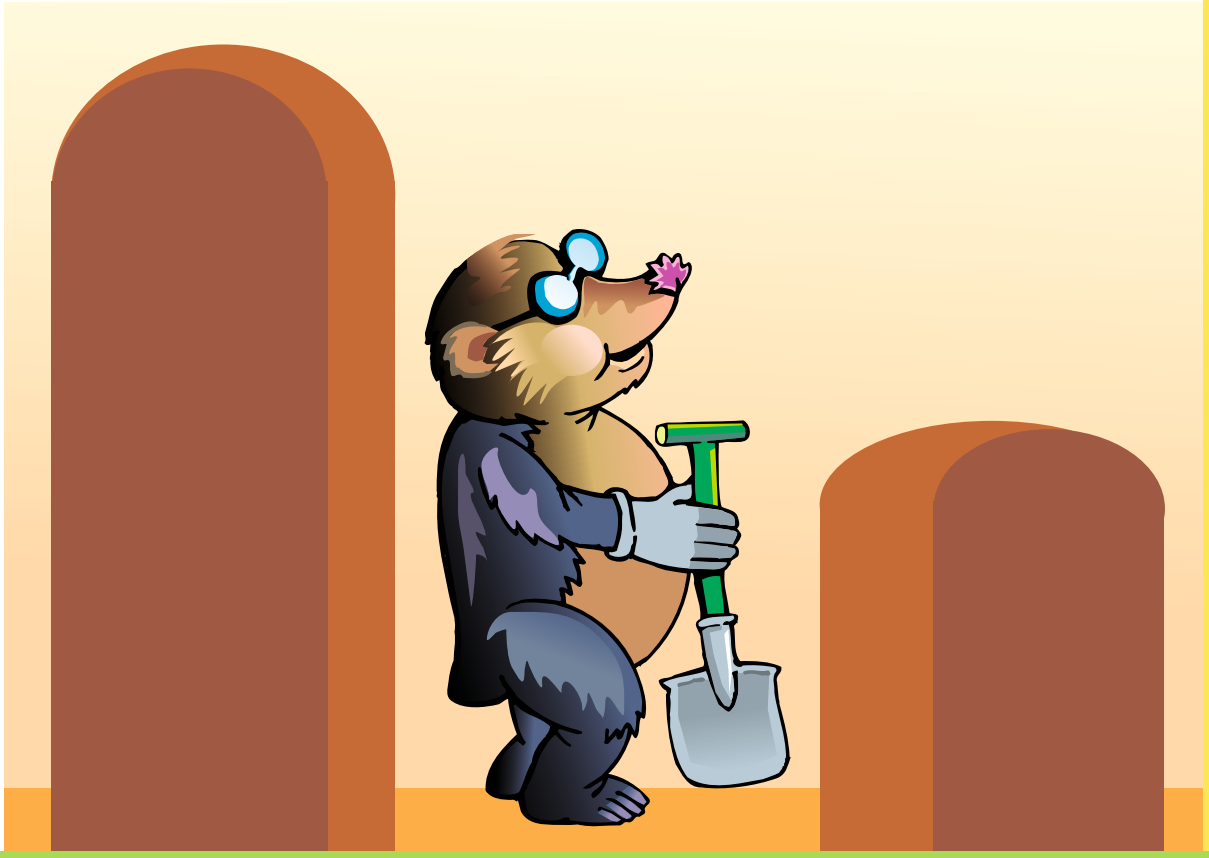

Обведи вхід у нижчу нірку. Чи зайде у неї кріт, не нахиляючись?

22

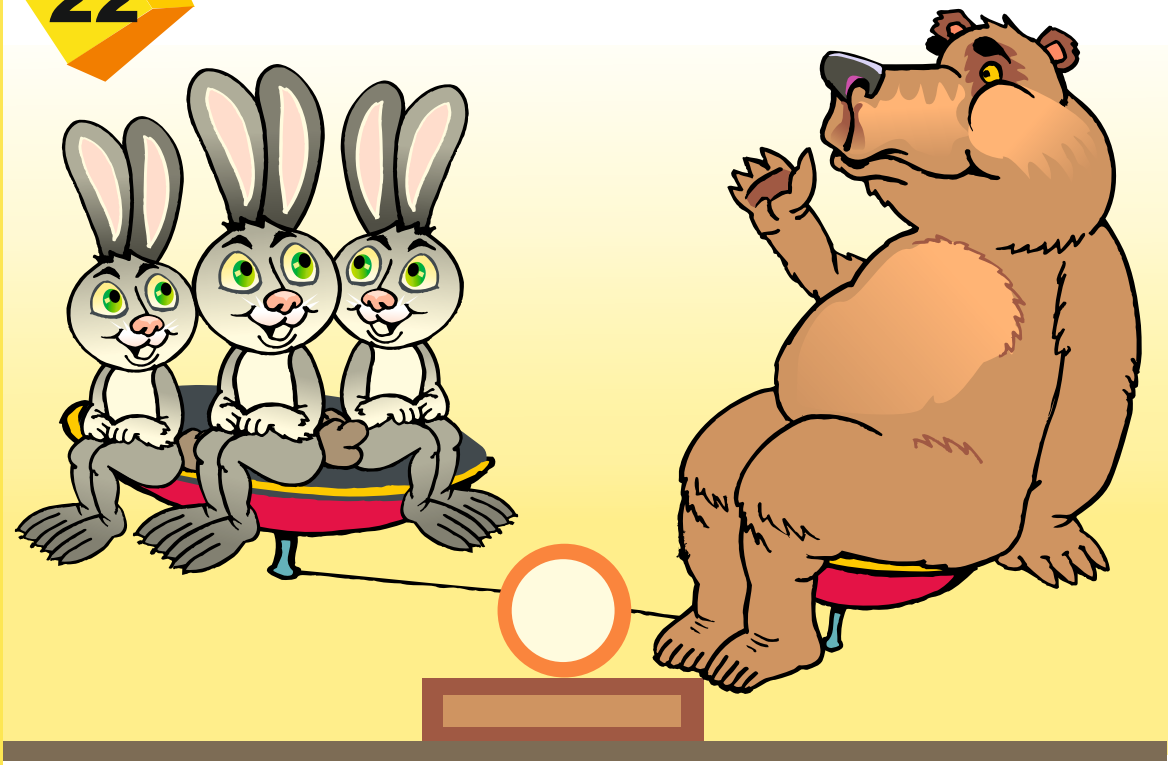

Хто із звірят найважчий? Підкресли його.

23

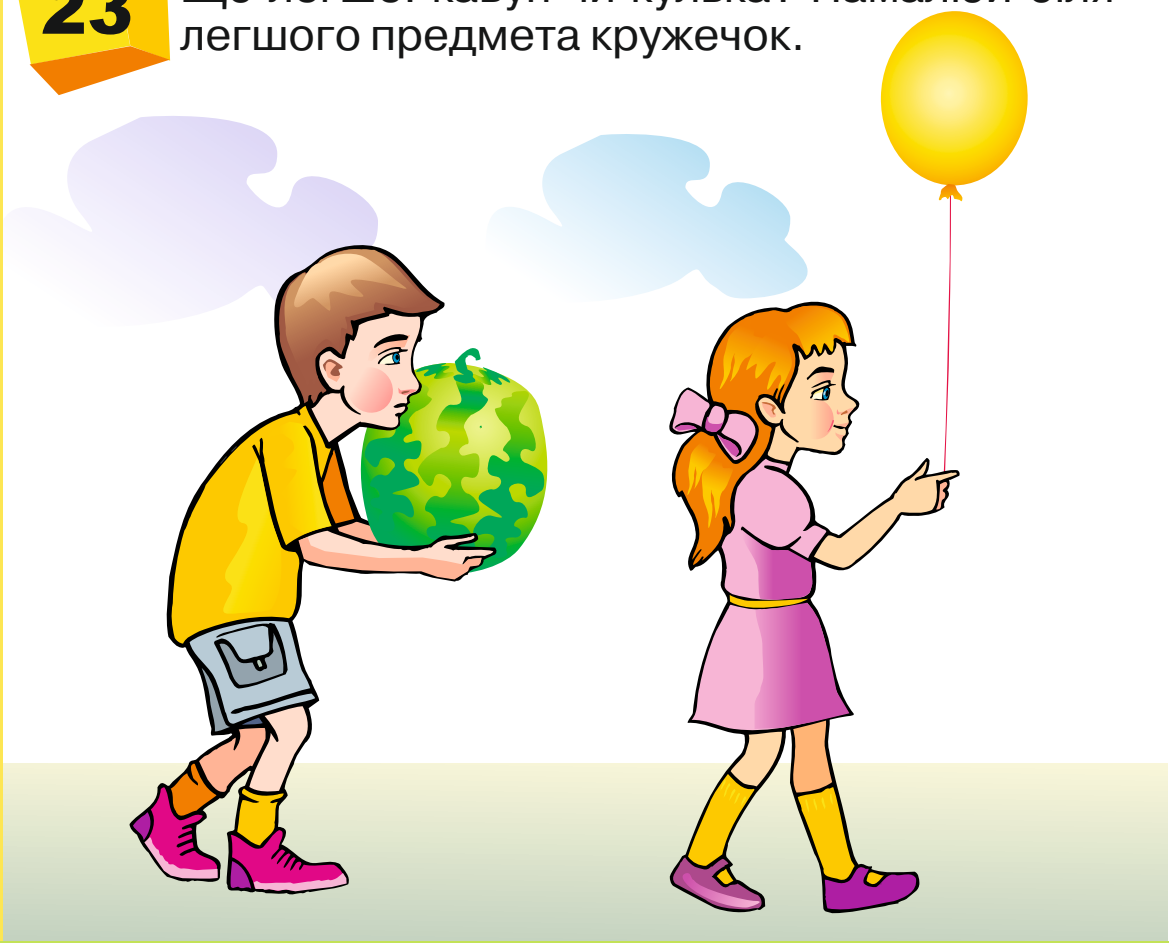

Що легше: кавун чи кулька? Намалюй біля легшого предмета кружечок.