Натисніть тут, щоб

купити книгу на сайті

або замовляйте за телефоном:

(0352) 51-97-97, (067) 350-18-70,
(066) 727-17-62

Нова українська школа

До програми
«Світ, в якому я живу»

Математична абетка

Зошит-тренажер № 2

Тернопіль
Навчальна книга — Богдан

УДК 371.32.74
ББК 74.268.51
Я 45

Якименко С.І.
Б90 Математична абетка : зошит-тренажер № 2 / С.І. Якименко. — Тернопіль : Навчальна книга – Богдан, 2019. — 32 с.
ISBN 978-966-10-5786-8

УДК 371.32.74
ББК 74.268.51

Охороняється законом про авторське право.
Жодна частина цього видання не може бути відтворена
в будь-якому вигляді без дозволу видавництва.

ISBN 978-966-10-5786-8
© Навчальна книга – Богдан, 2019

УМОВНІ ПОЗНАЧЕННЯ

РОЗДИВИСЬ, ПОДУМАЙ

РОЗПОВІДАЙ

ВІДГАДАЙ

НАВОДЬ, ДРУКУЙ

ПРОДОВЖУЙ

РОЗФАРБУЙ

АЛГОРИТМ РОБОТИ

1. Ознайомитися з цифрою.
2. Виконати завдання:
   - назвати цифру;
   - обвести контур цифри пальчиком;
   - назвати зображені на малюнках предмети, полічити їх;
   - розкрити зміст понять: «над — під», «у чомусь», «великий — малий», «високий — низький» і т.д.;
   - розфарбувати на сторінці цифри і предмети;
   - запам’ятати цифри;
   - з’єднувати лінією цифри в порядку лічби.

ЛІЧБА

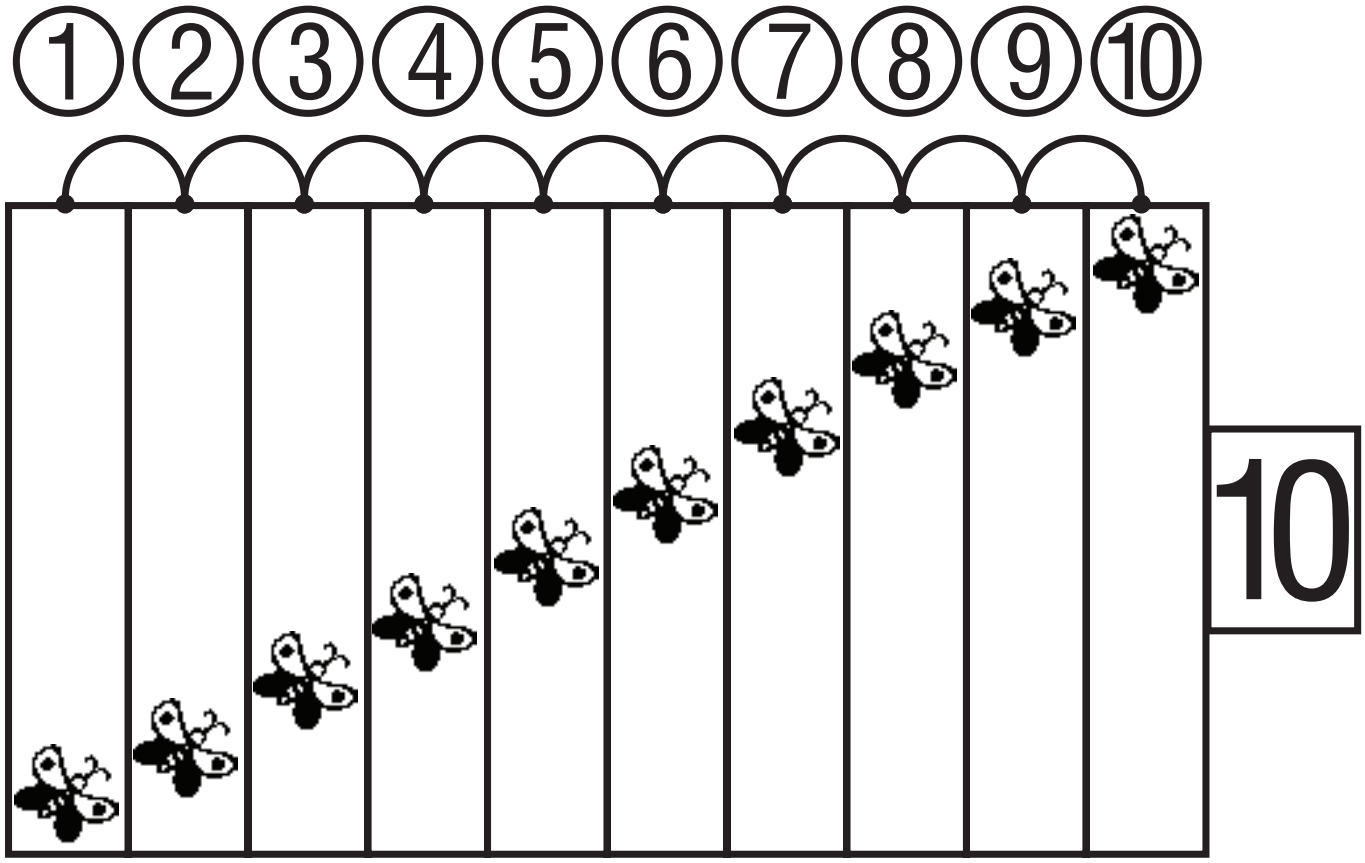

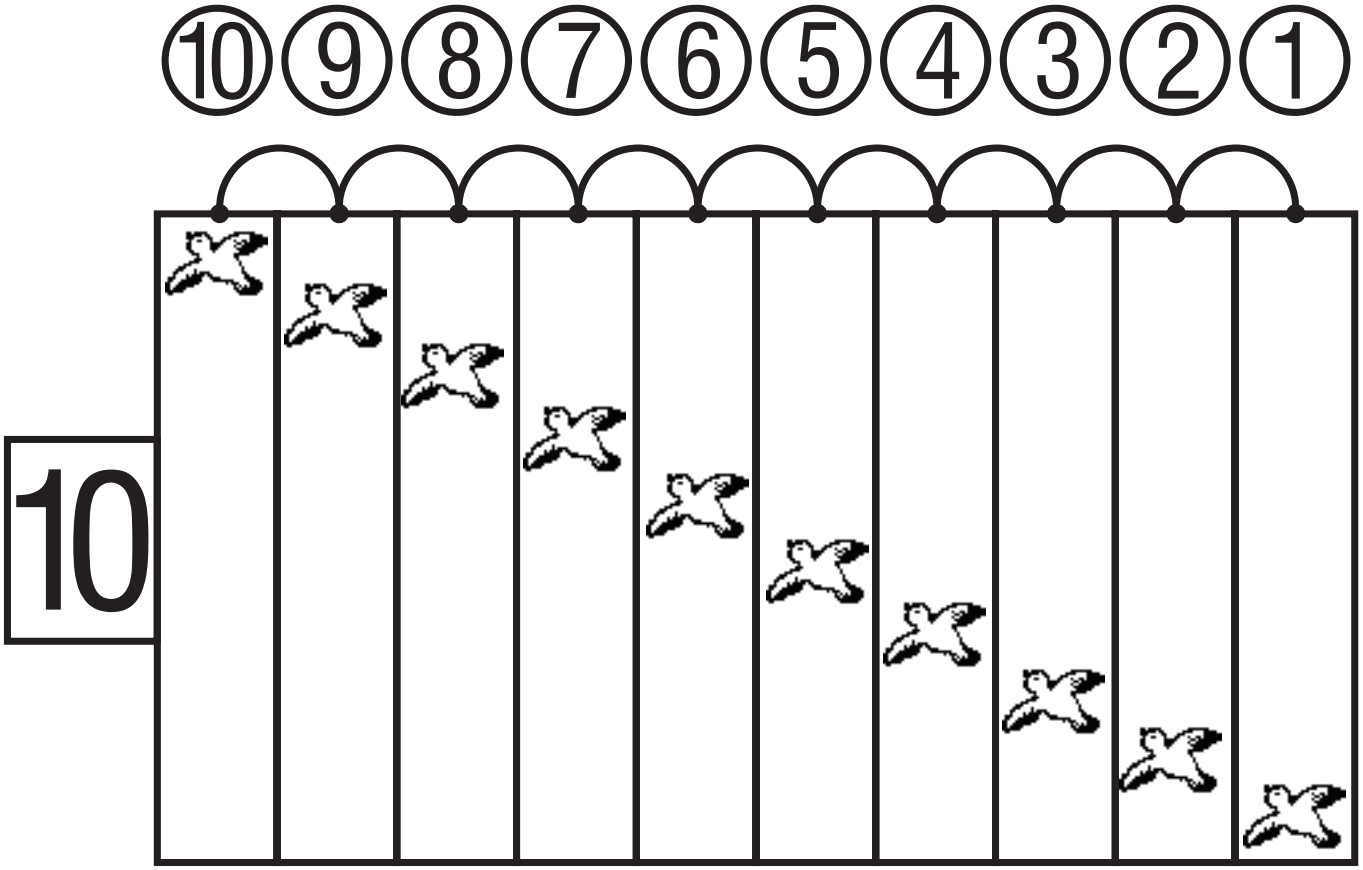

Допоможи матусі-мишці віднести їжу її діткам так, щоб не заходити двічі до кожного мишеняти. Склади задачу-казку.

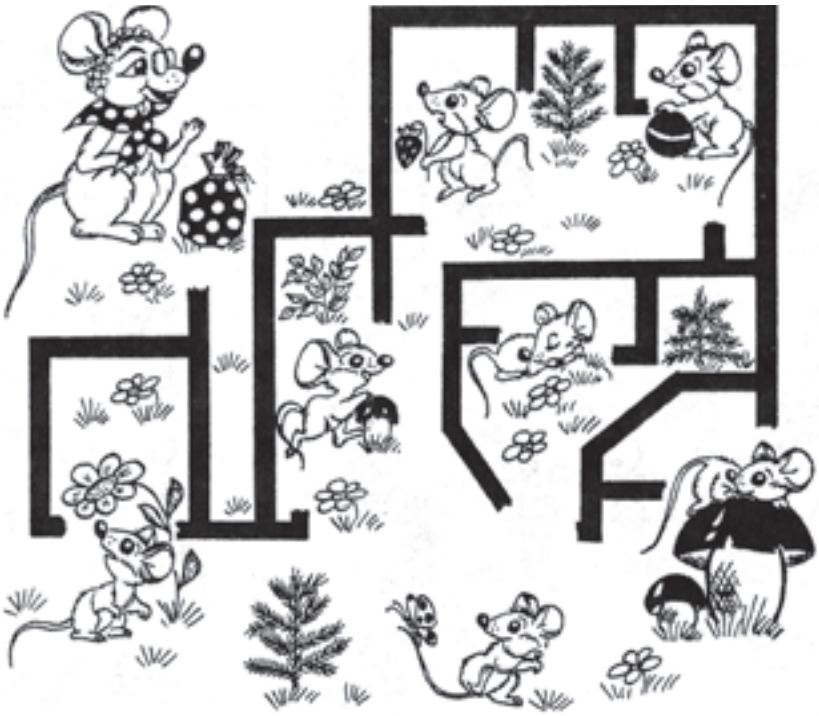

Скільки фігур заховано на малюнку? Запиши.

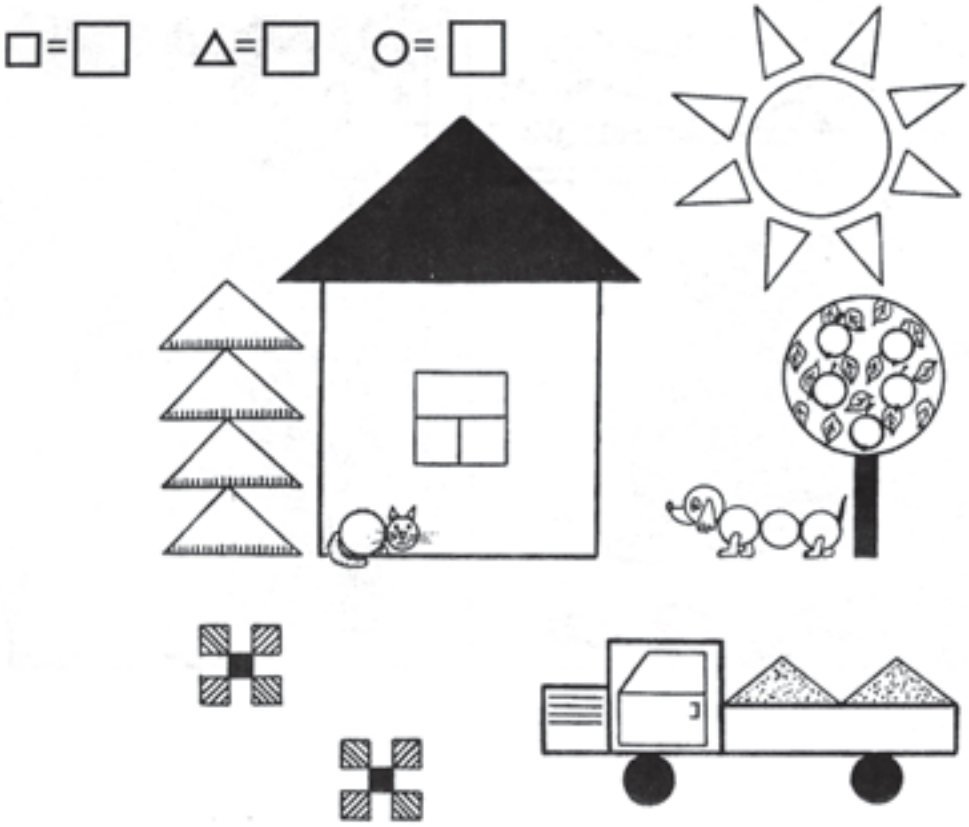

ПІДБИРАЄМО ЦИФРУ

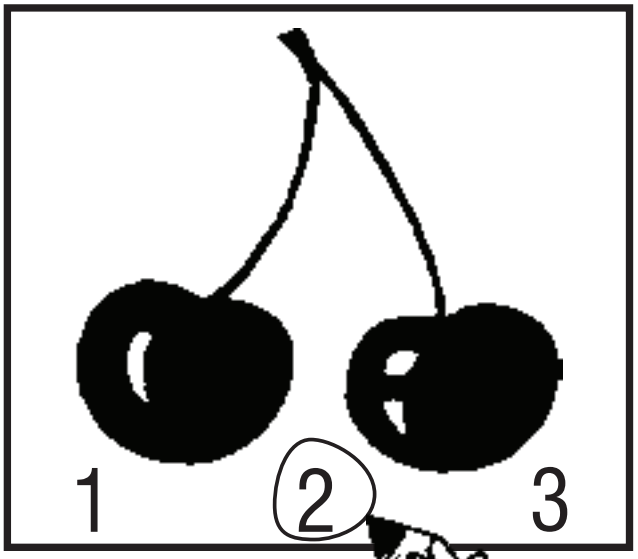

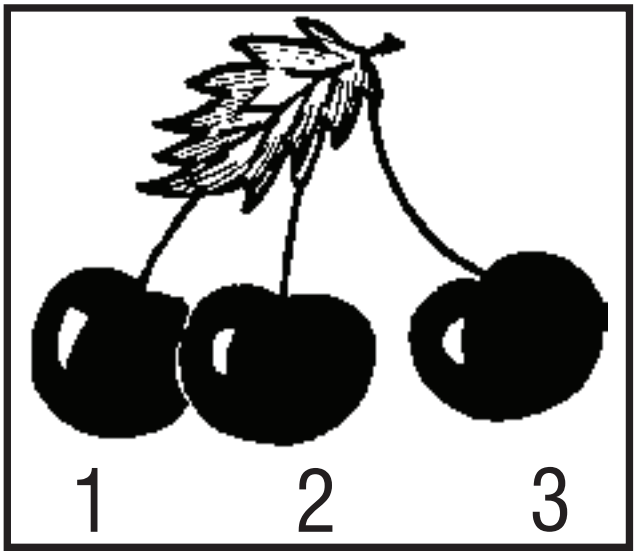

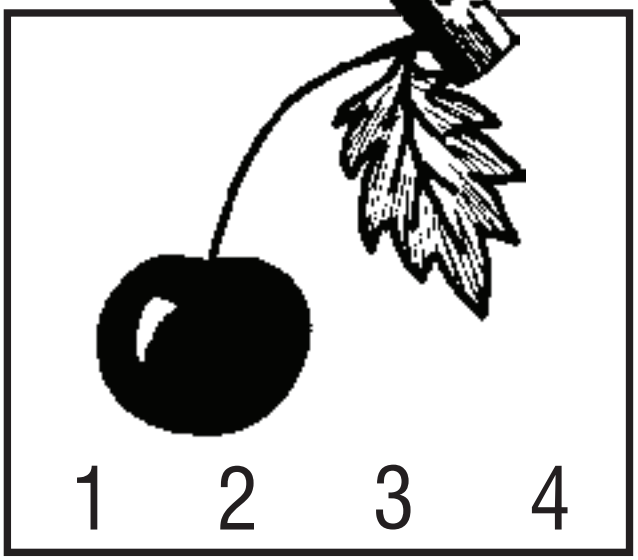

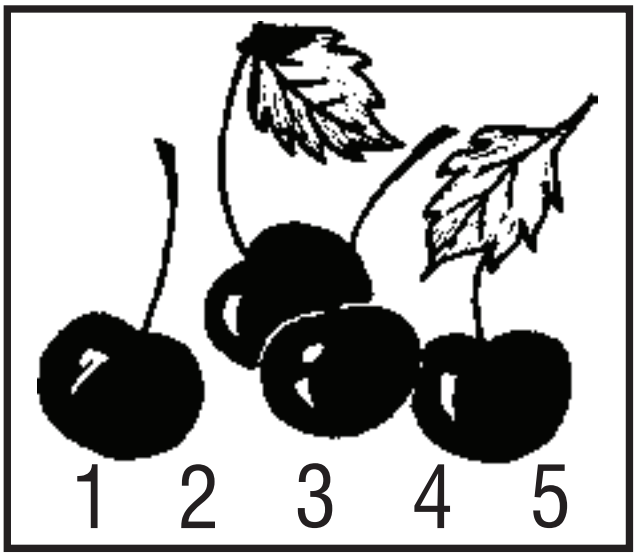

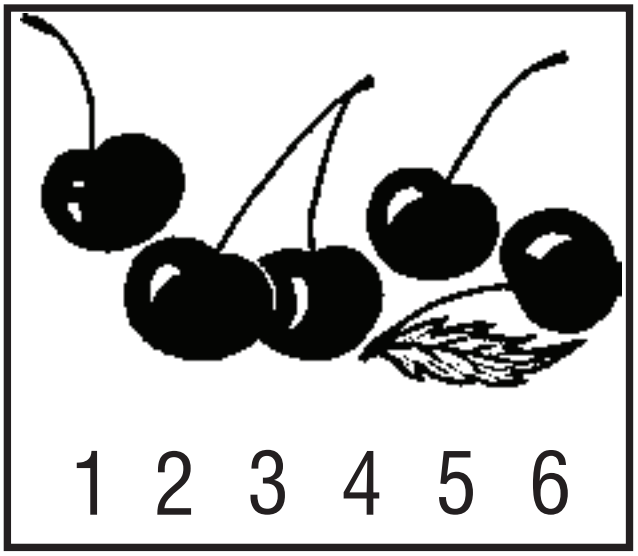

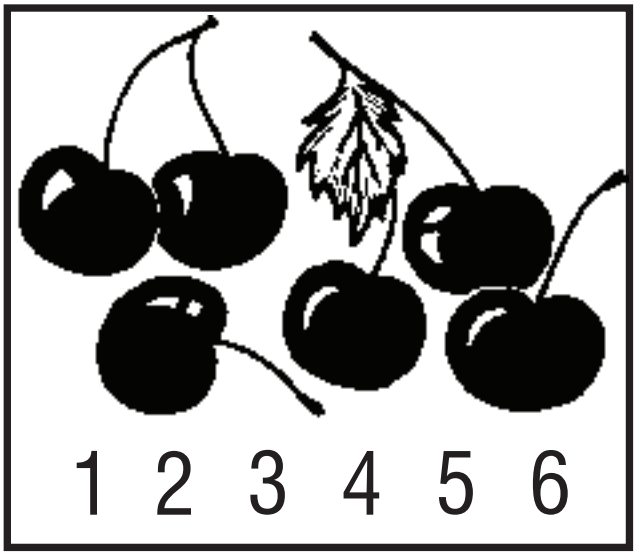

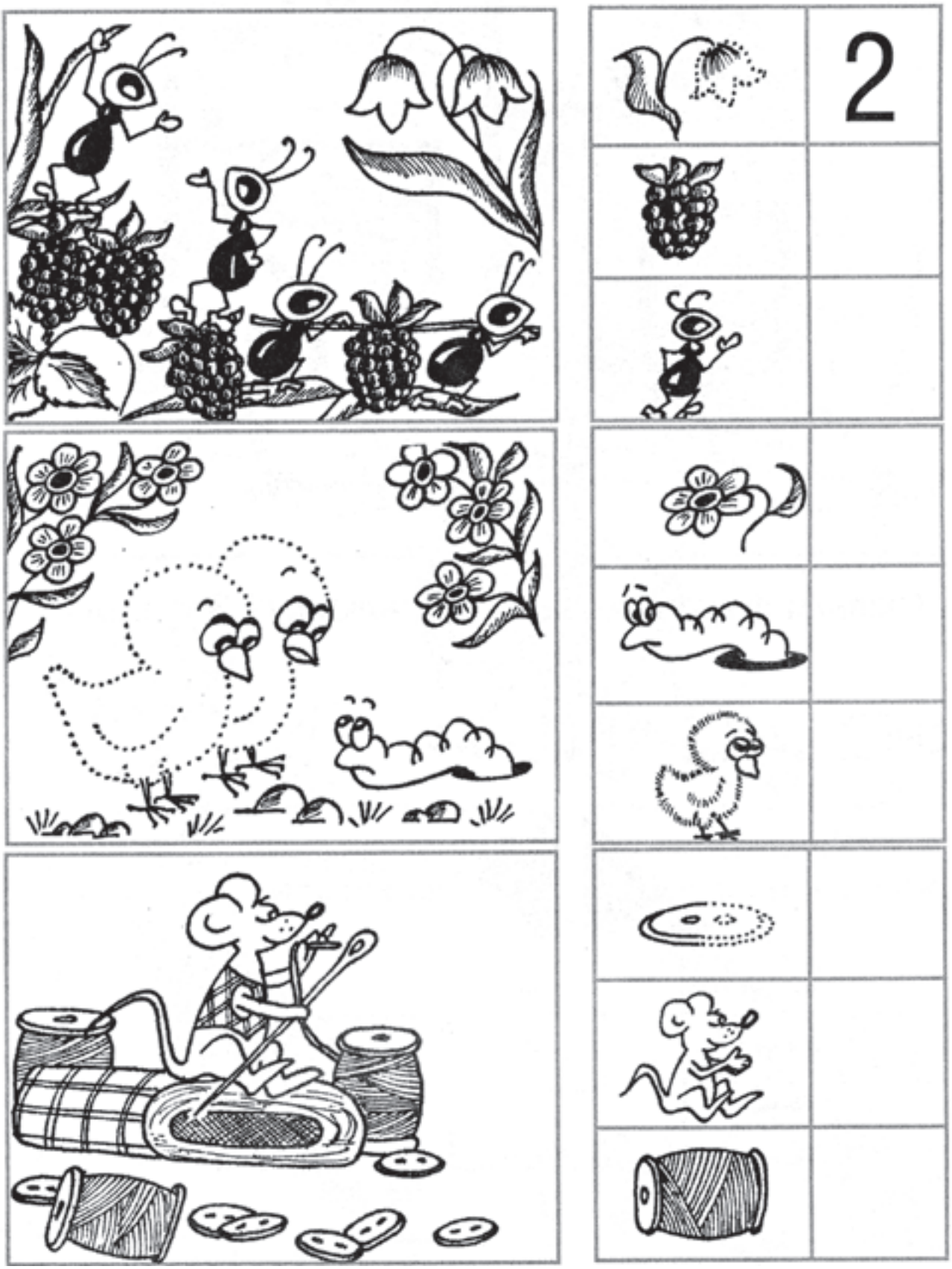

Малюй, рахуй, добирай відповідні цифри,
складай задачі.